Projeto Conexões

TRABALHO DE MATEMÁTICA
LAIZA E LETÍCIA 9°C

Conjuntos Numéricos

- Escolhemos este tema pois ele forma a base da matemática, podendo ser encontrados de diversas formas no nosso dia a dia.

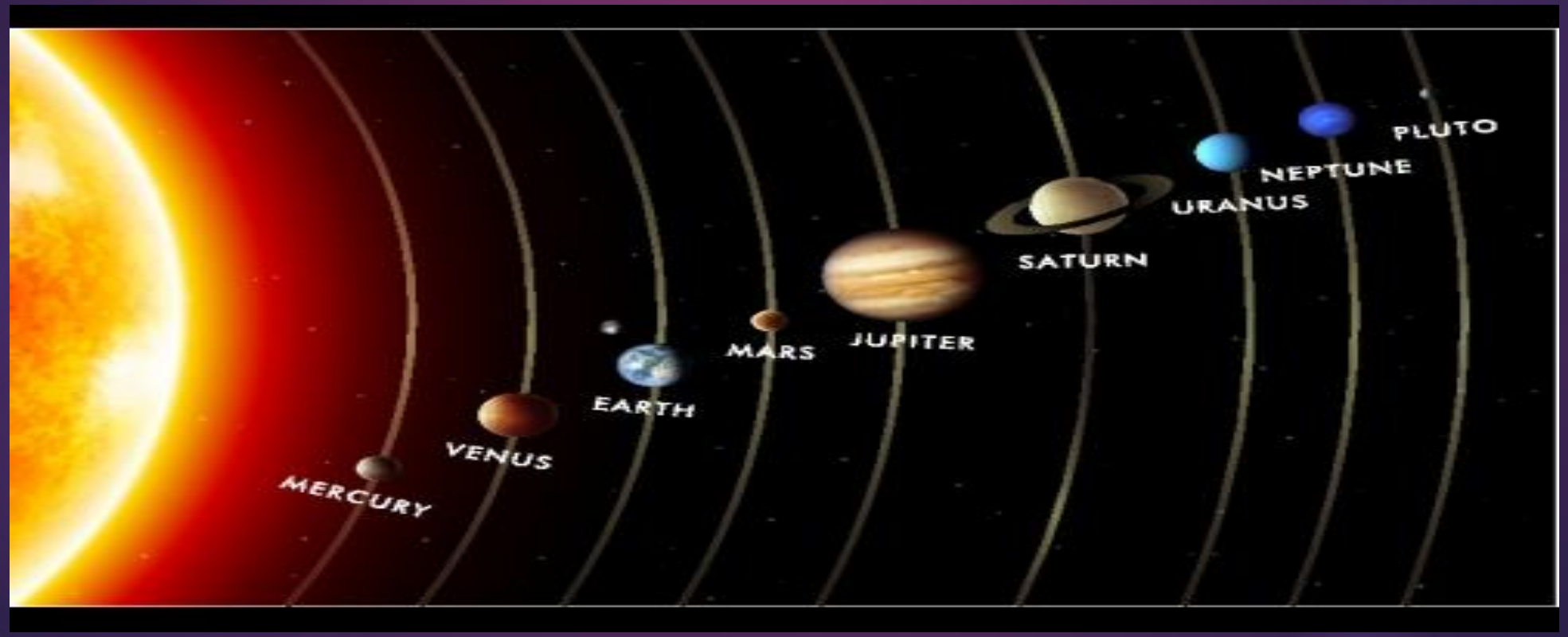

O Sol representa os números reais, Mercúrio representa os números naturais, Vênus representa os números inteiros, a Terra os números racionais e Plutão os números irracionais, pois Plutão não é considerado mais planeta e sim planeta anão. (Fazendo uma analogia ao tamanho dos planetas e ao astro rei Sol).

Números Naturais

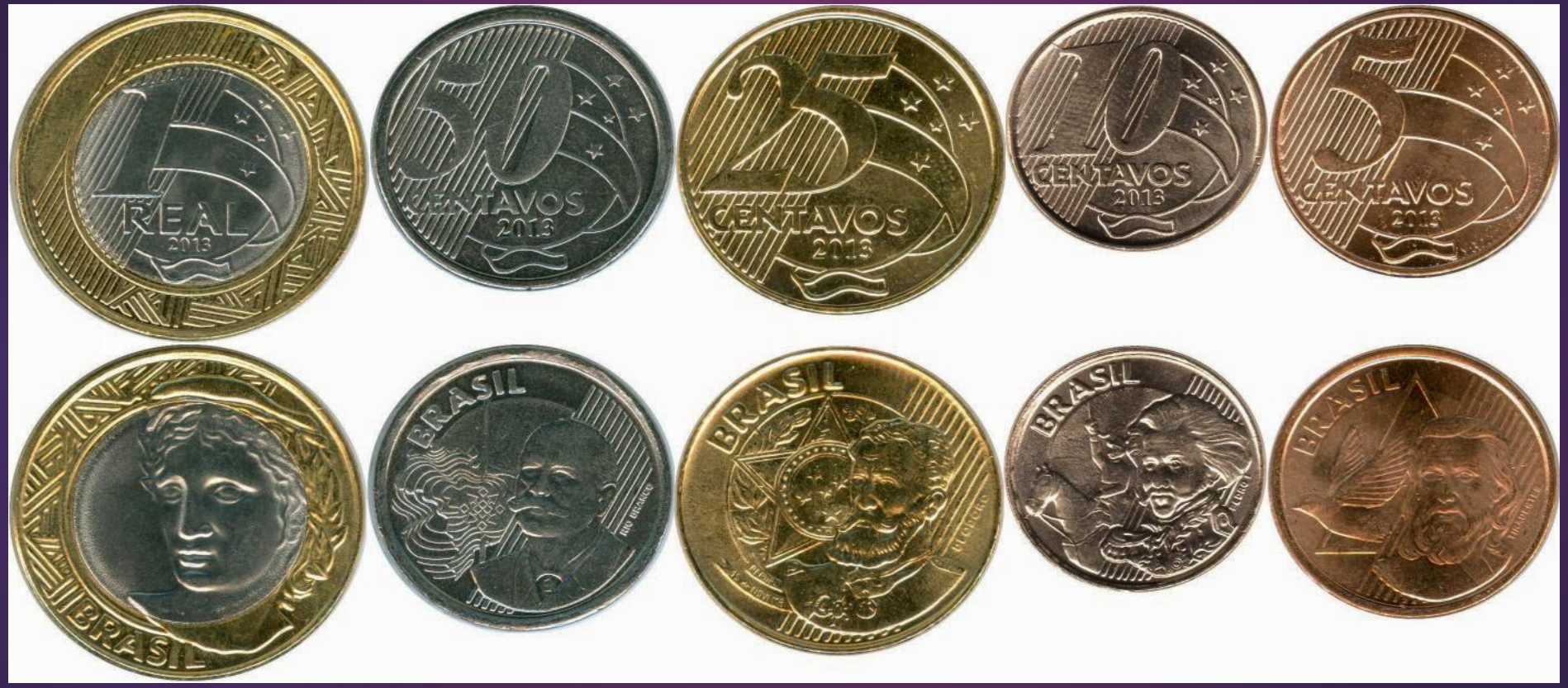

Números Inteiros

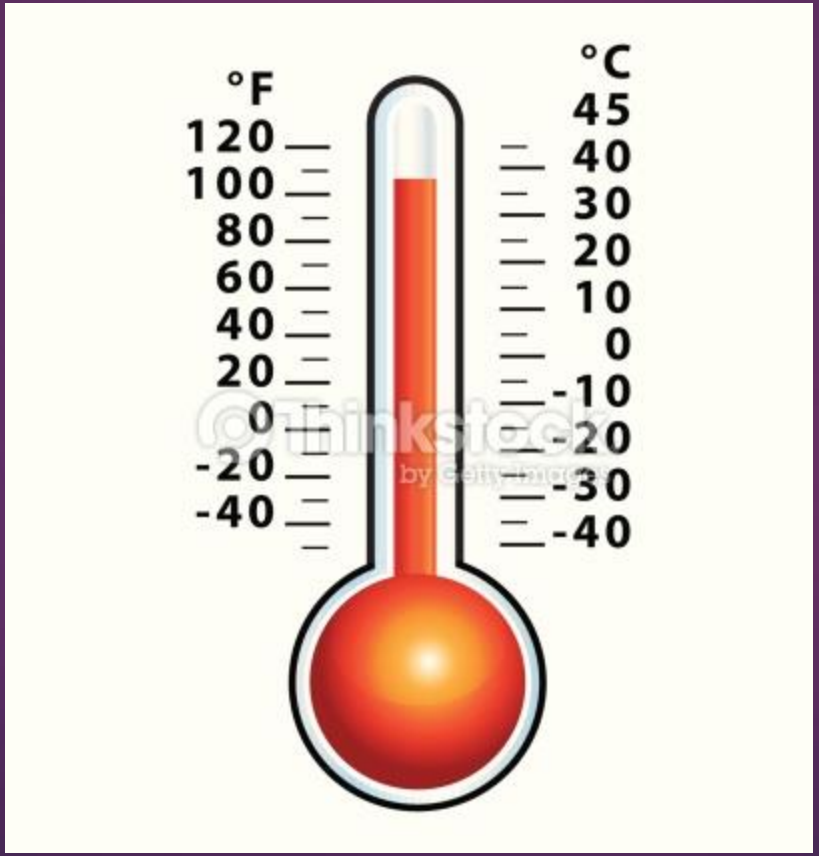

Números Racionais

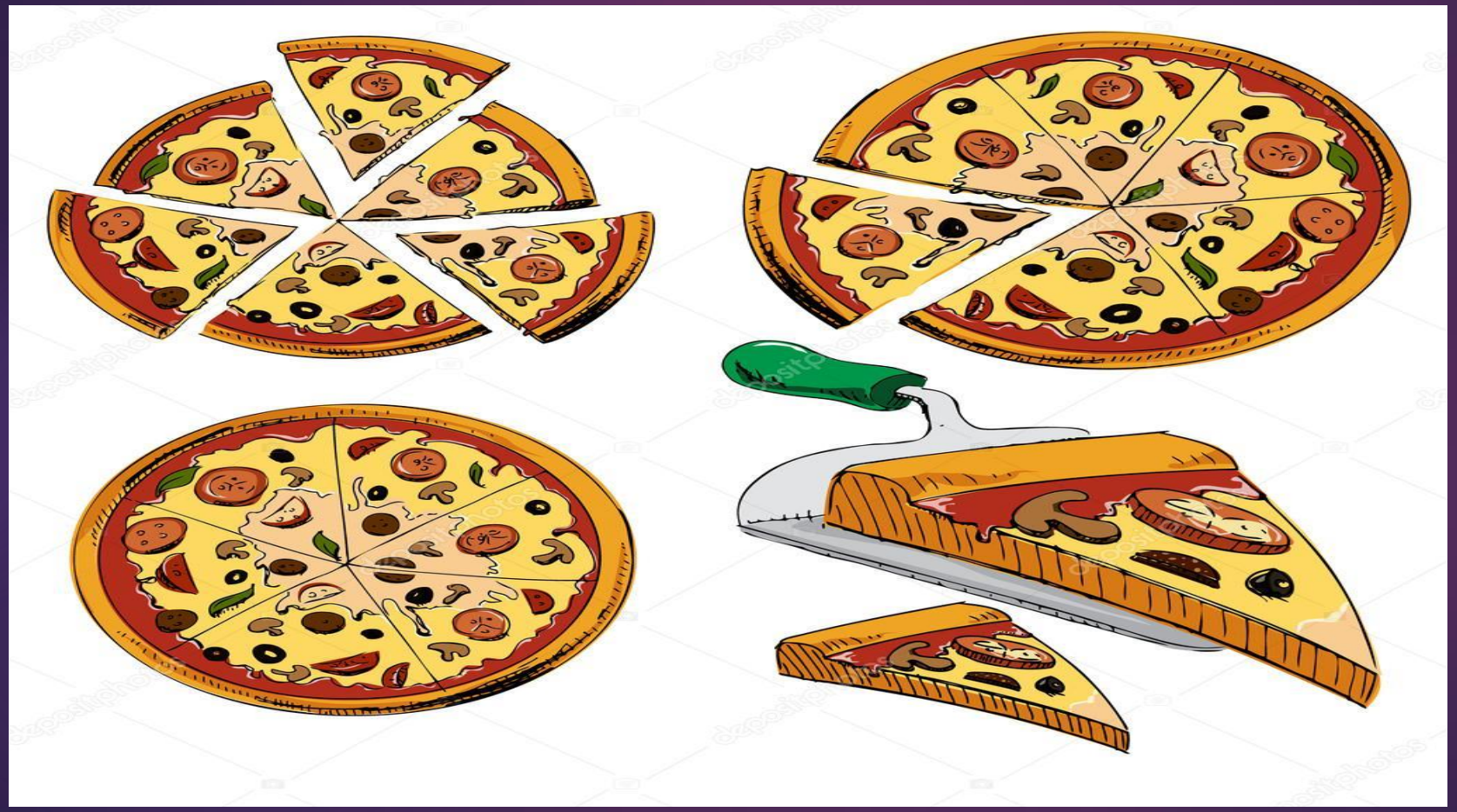

Números Irracionais

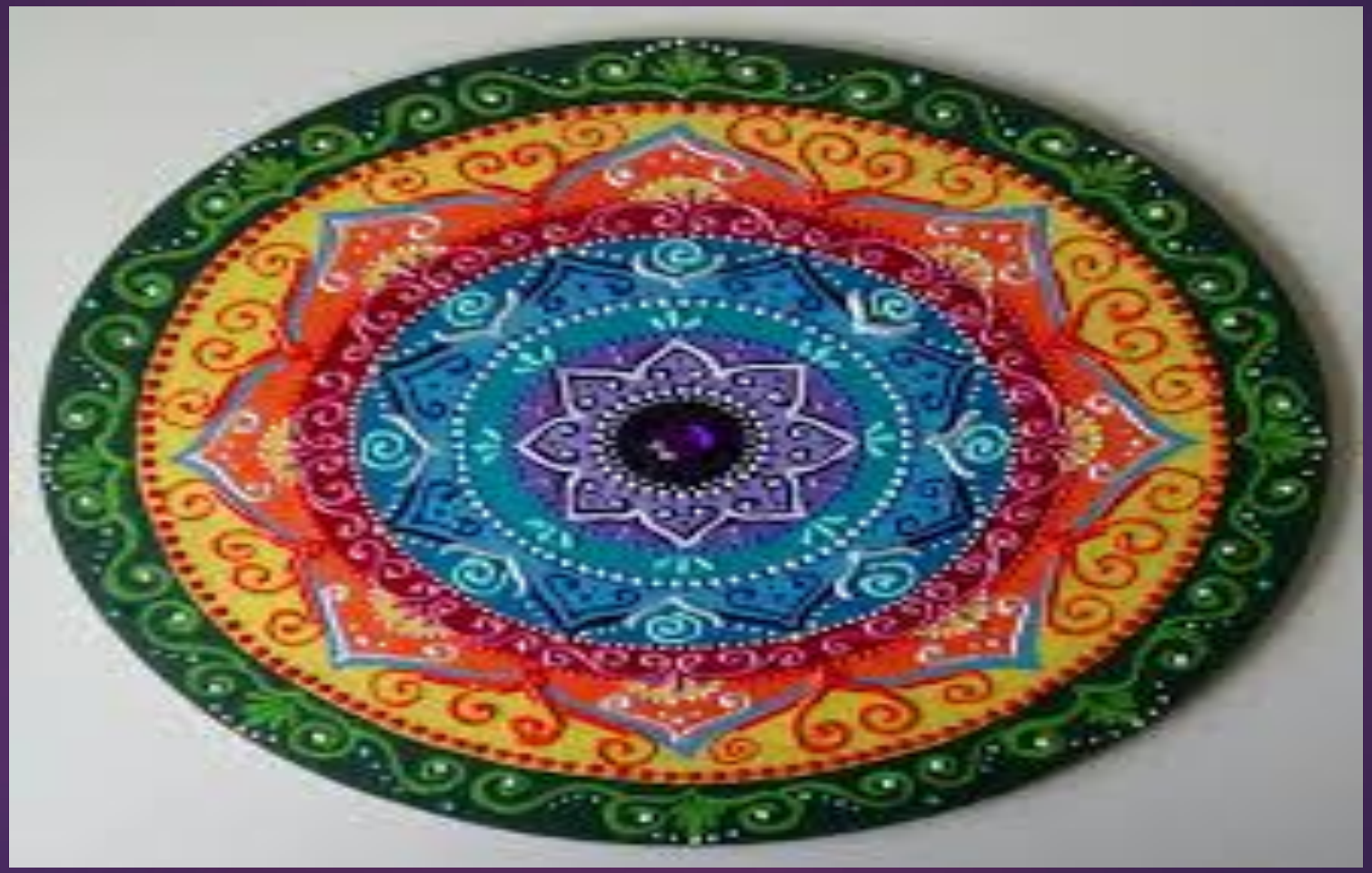

Números Reais

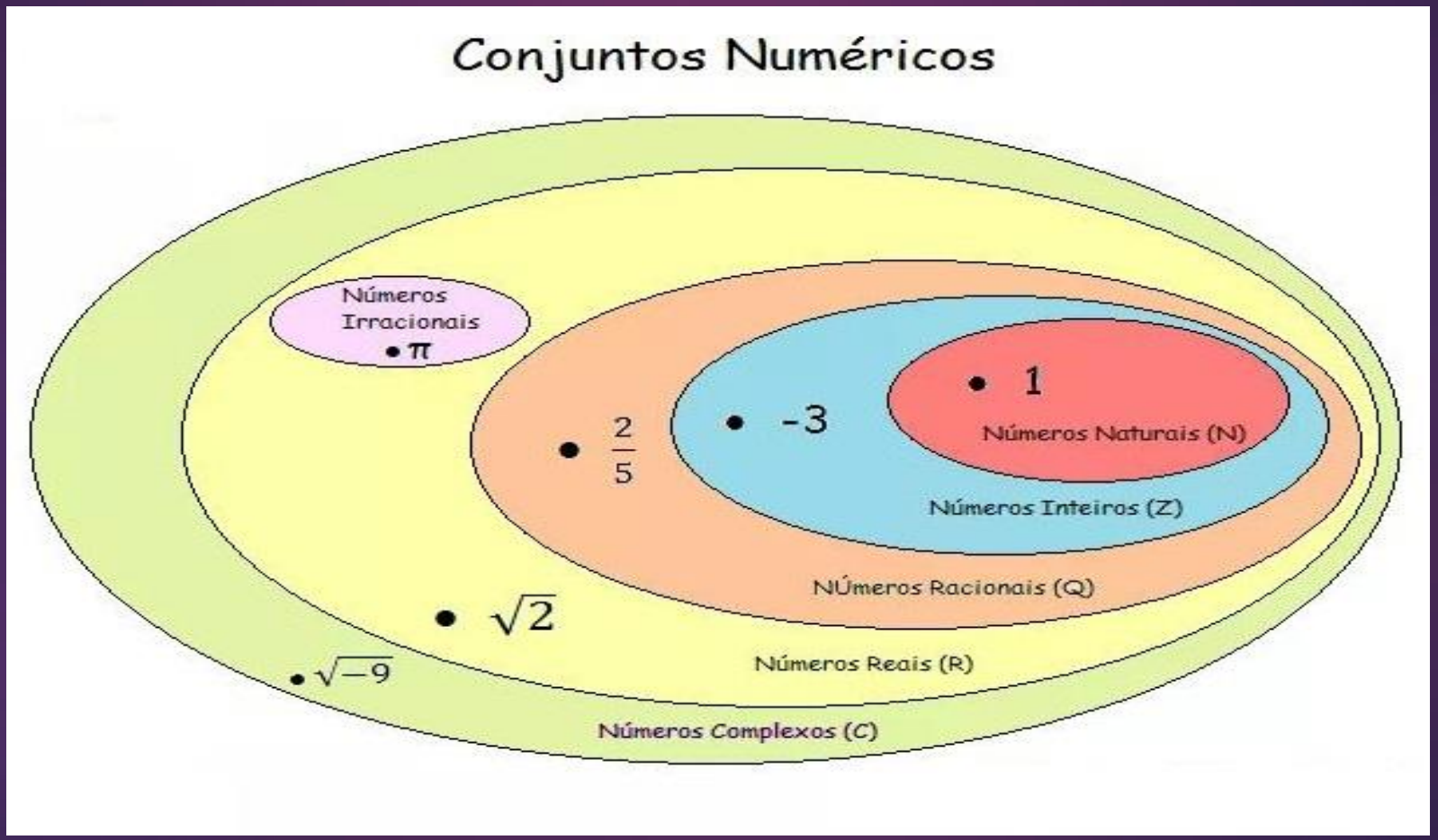

Apenas não participam deste conjunto as raízes dos números negativos

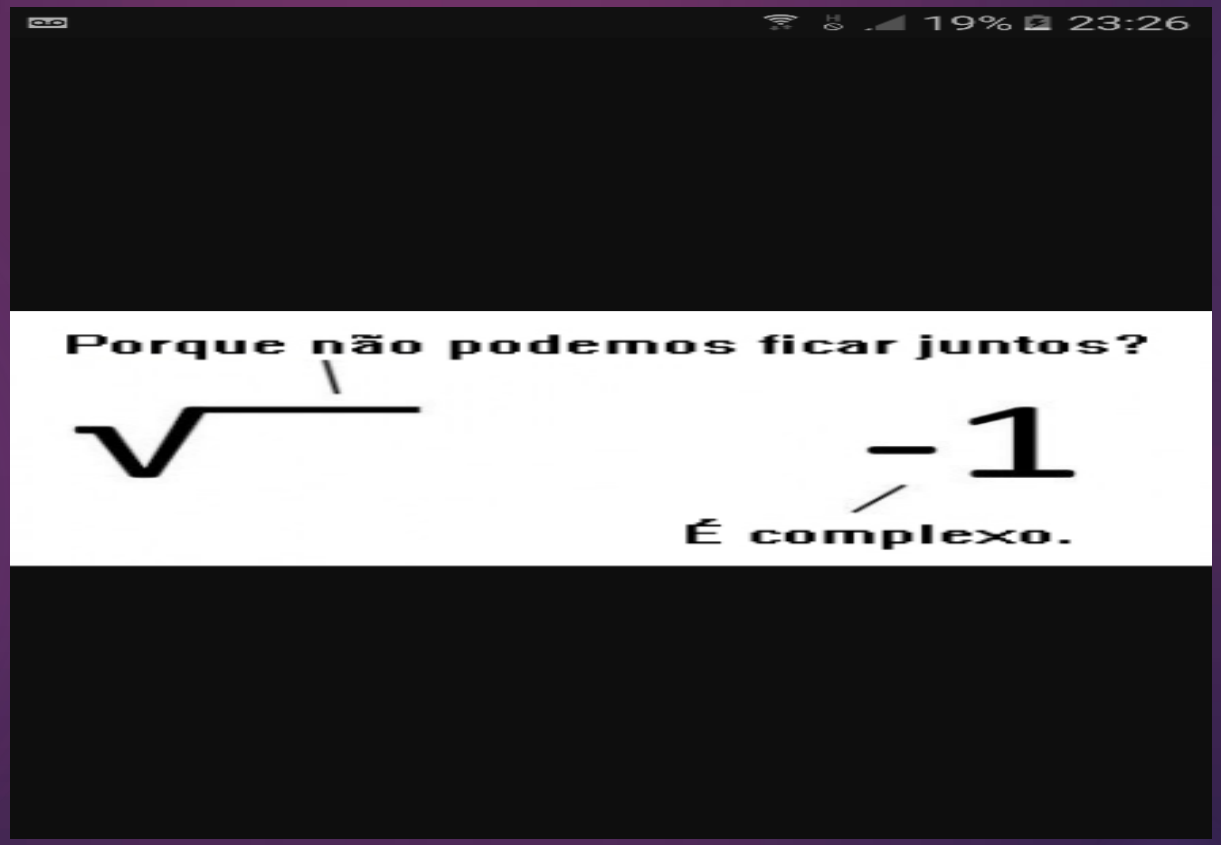

Conjuntos Numéricos

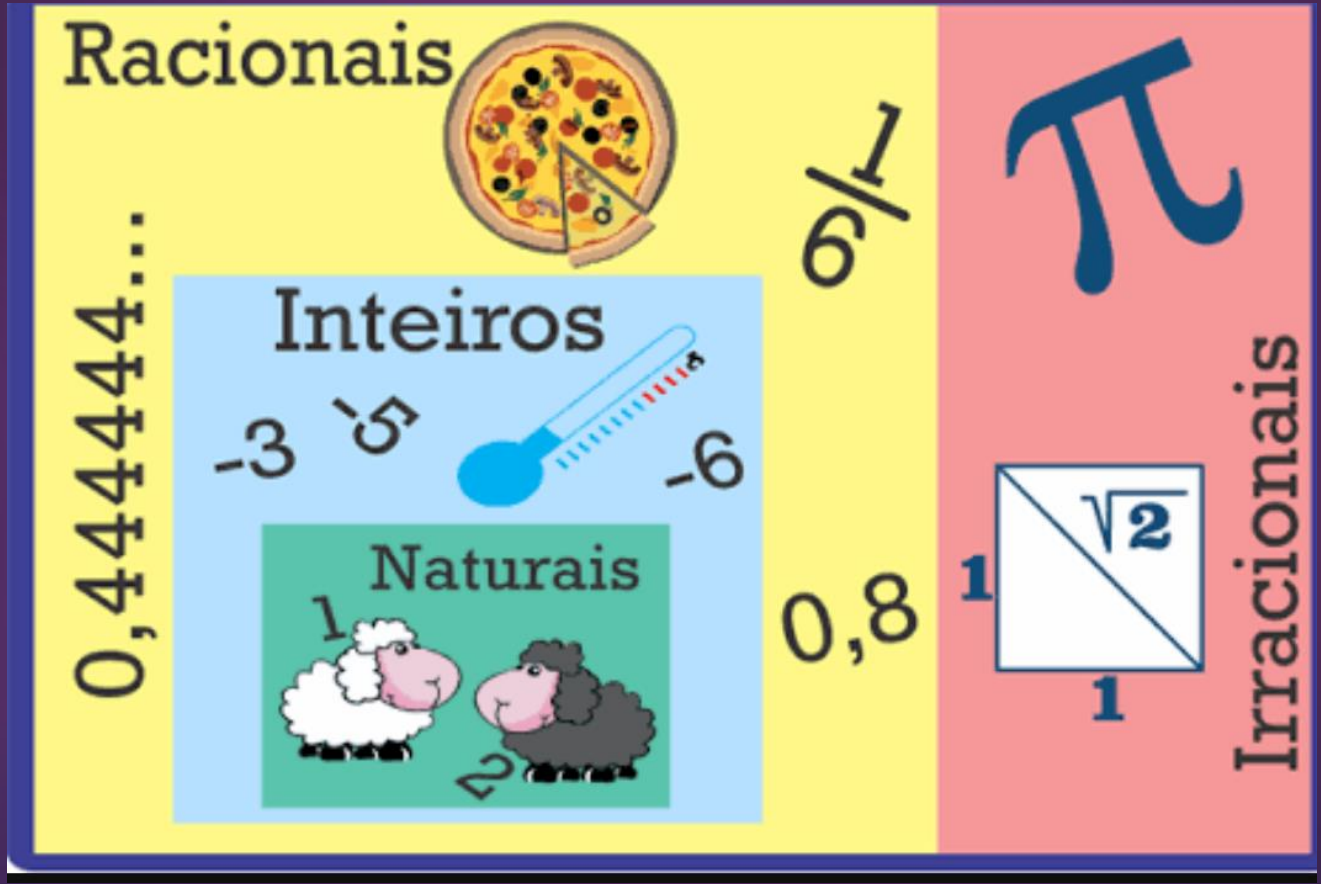

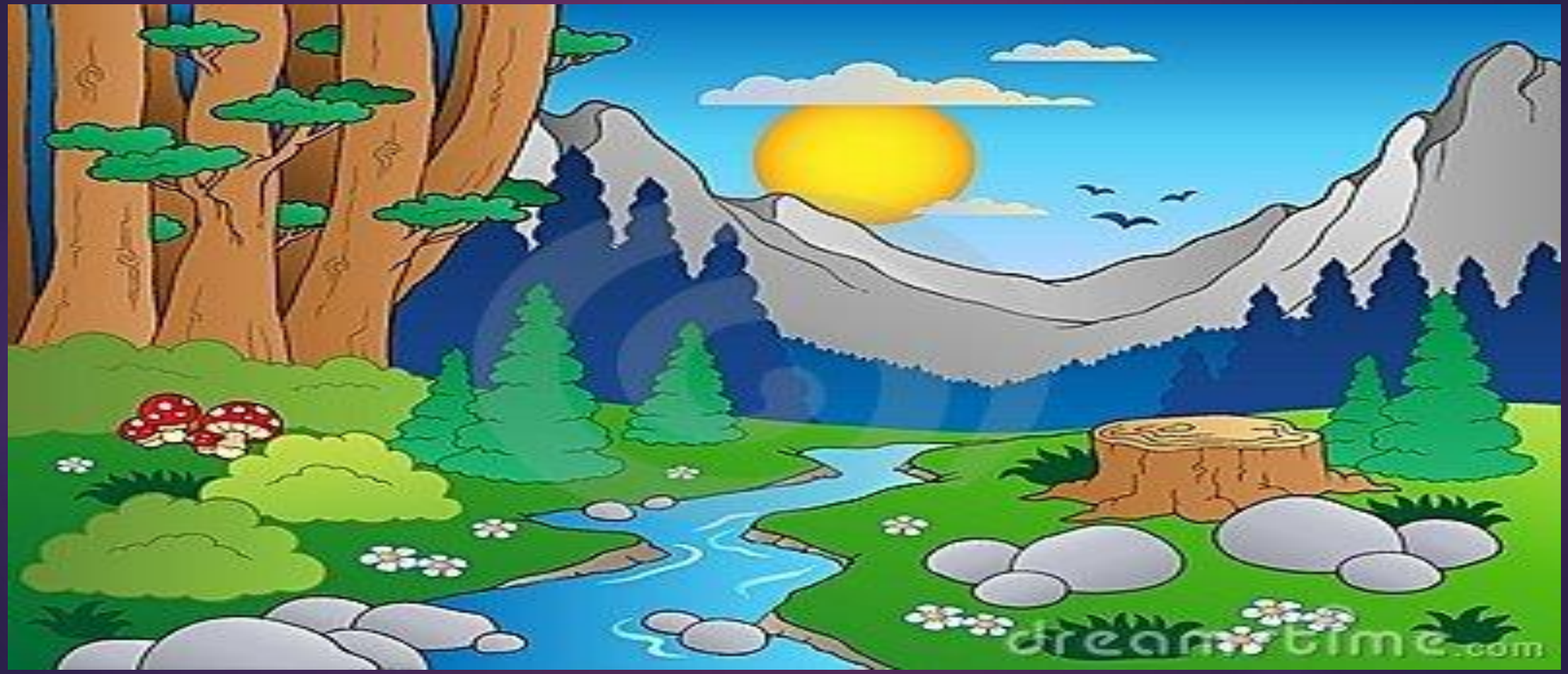

Nessa imagem o sol representa os números irracionais pois é uma circunferência , a árvore cortada representa os números racionais pois foi fracionada, as montanhas de gelo os números inteiros pois há números negativos quando o clima é muito frio, e os números naturais podem ser encontrados em tudo que se pode ser contabilizado.

dreamstime.com

“A Matemática não mente mente quem faz mal uso dela”

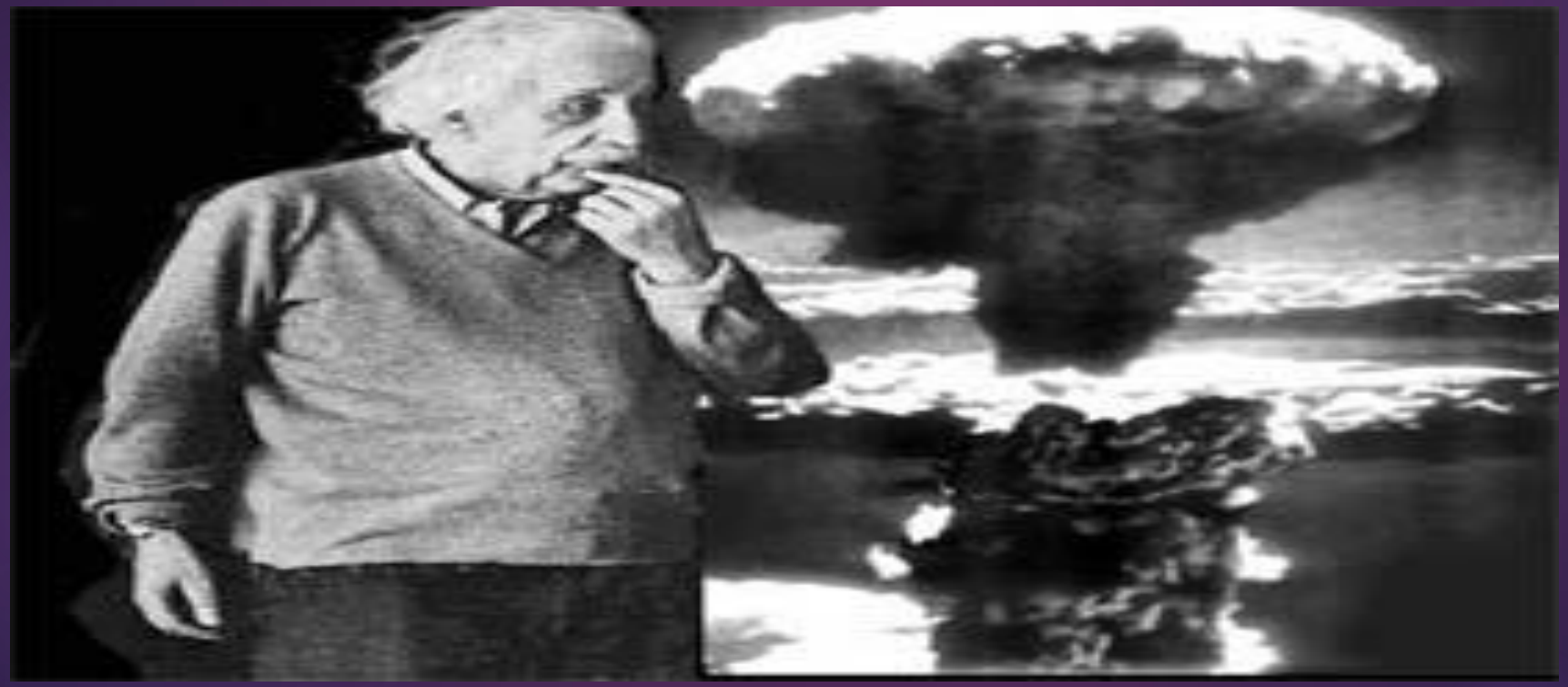

Exercício
Conjuntos Numéricos

Letícia irá fazer uma viagem, para isso irá precisar de R$ 200,00. Sua mãe lhe dará R$ 100,00 e seu irmão $\frac{1}{10}$ da quantia que sua mãe lhe dera. Seu pai irá completar com a raiz quadrada de 3600. Quanto que sua avó terá de dar para completar o valor? Ao terminar a viagem Letícia havia gastado mais de R$ 200,00, pois pegou dinheiro emprestado com sua amiga. Se ela gastou R$ 230,00 quantos reais ela precisa devolver a essa sua amiga? Ao final das duas respostas descubra quantos e quais foram os conjuntos Numéricos utilizados nessa situação problema.

Resolução:

- Mãe 100,00 - natural
- Irmão 10,00 (resolução de fração – racional)
- Pai 60,00 (raiz exata - natural)
- Avó 30,00 - natural
- Deverá pagar a sua amiga 30,00 pois ela já tinha 200,00 porém gastou 230,00 e 200 – 230 = - 30. (Inteiro)
- Foram utilizados os conjuntos Numéricos: naturais , inteiros , racionais e reais (que engloba todos). Não foi utilizado o irracional.